Pièce étudiée :

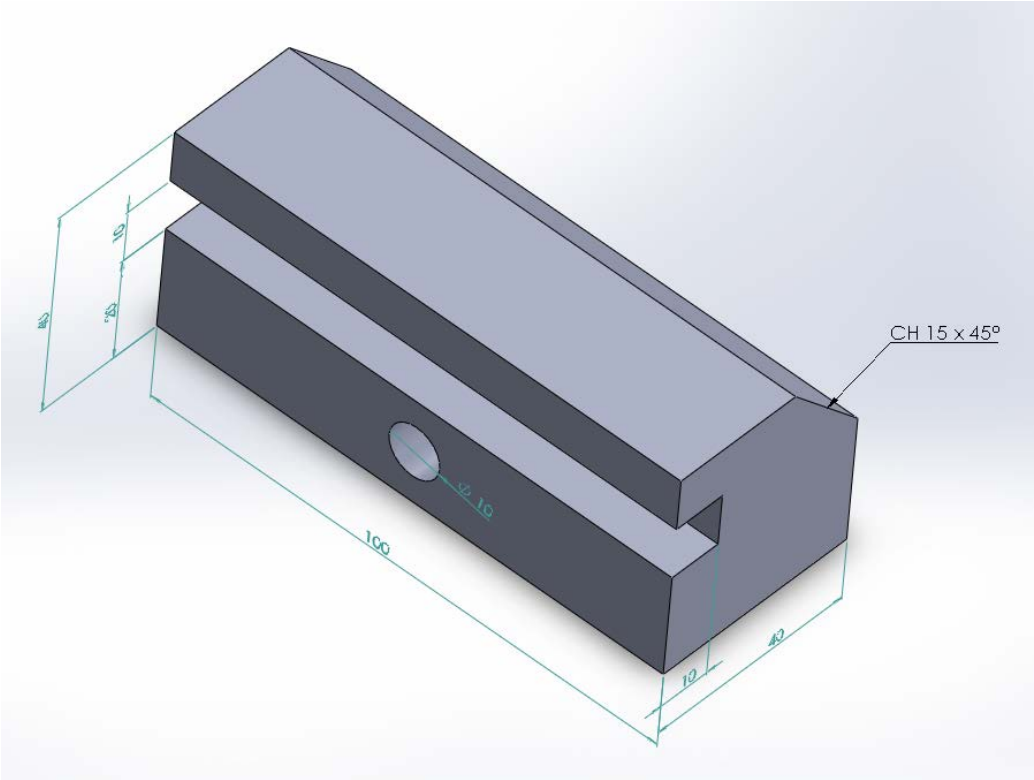

1.

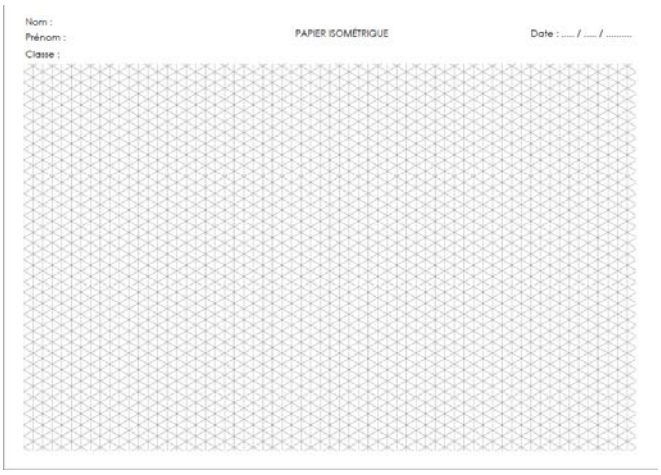

Sur le papier isométrique, réaliser la perspective de la pièce ci-dessus.

2.

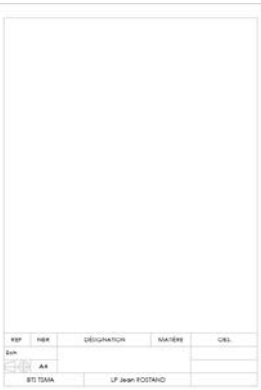

Sur la feuille de mise en plan, dessiner les vues de face, de gauche et de dessus.

Nom :

Prénom :

Classe :

PAPIER ISOMÉTRIQUE

Date : ..... / ..... / .....

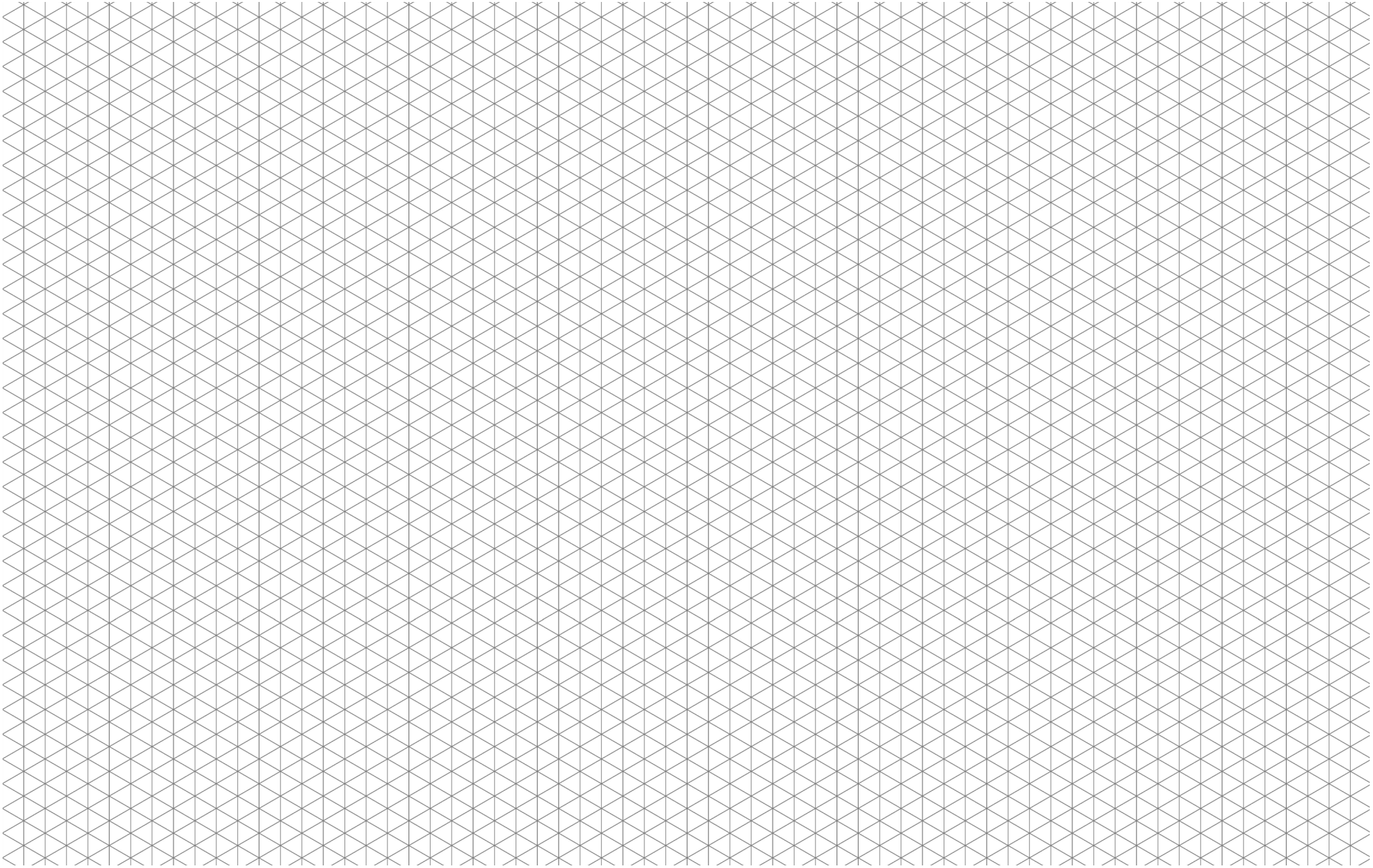

REP	NBR	DÉSIGNATION	MATIÈRE	OBS.
Ech				
	A4			
BTS TSMA		LP Jean ROSTAND		